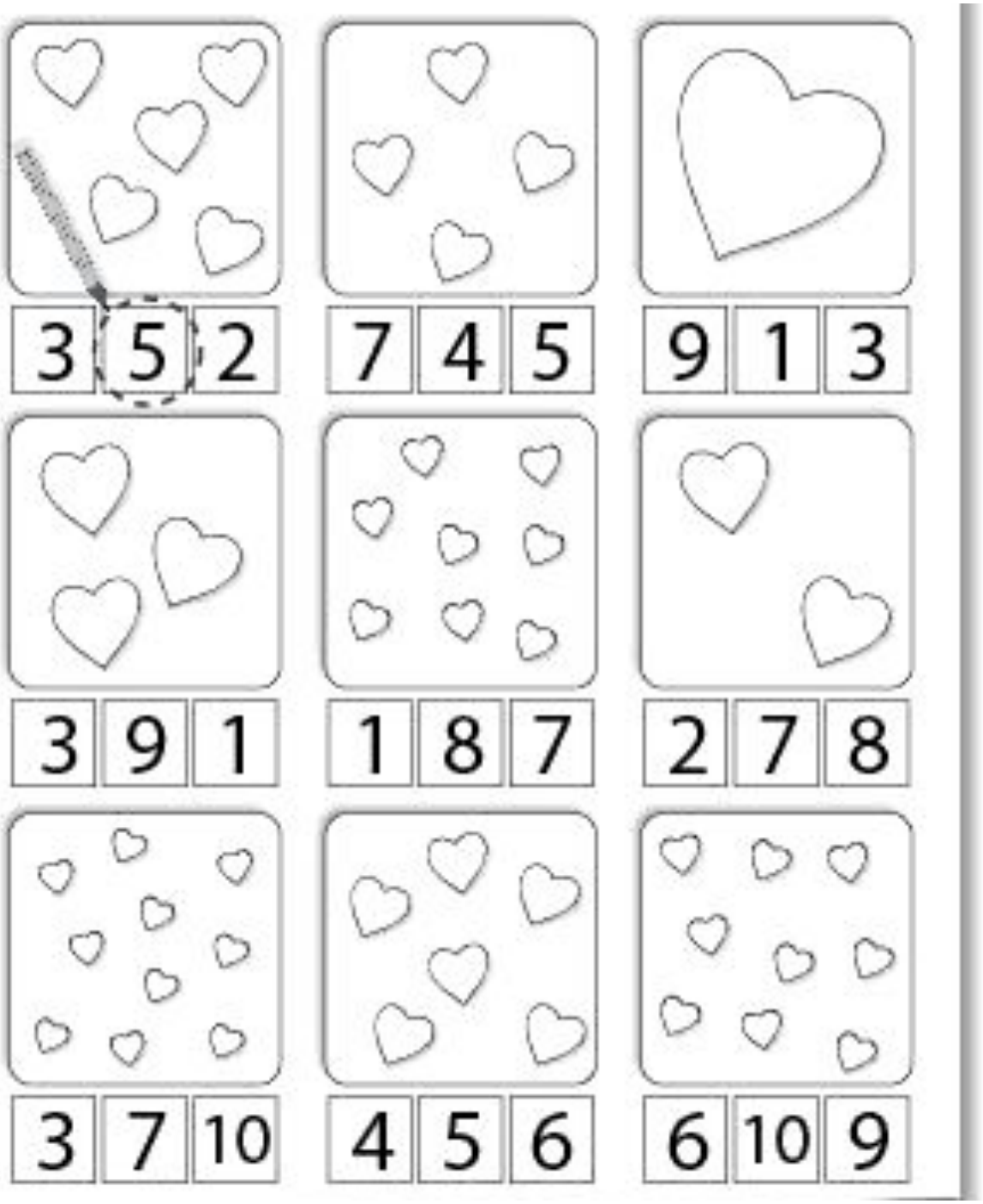

<u>Maths</u> : combien de cœurs comptes-tu dans chaque case ?
Compte à haute voix et montre du doigt le bon chiffre.
Si tu le souhaites, tu peux entourer le bon chiffre au crayon comme le montre le modèle.
Mais imprimer n'est pas nécessaire, cela peut être fait à l'oral.